CABALLITO DE AJEDREZ EXTRA

CONCURSO EUROPEO DE AJEDREZ

Concurso „Caballito de Ajedrez"

Categoría Alfil

A continuación encontrarás 30 problemas ordenados de menor a mayor dificultad. Las primeros 10 valen 3 puntos, los siguientes 10 tienen un valor de 4 puntos y los últimos 10 de 5 puntos. Empiezas con 30 puntos. Por cada respuesta incorrecta se resta ¼ de los puntos asignados a la tarea. La falta de respuesta significa 0 puntos. La puntuación máxima a obtener es de 150 puntos.

CONCURSO „CABALLITO DE AJEDREZ" **EXTRA**

HOJA DEL TEST ● HOJA DEL TEST ● HOJA DEL TEST ● HOJA DEL TEST ●

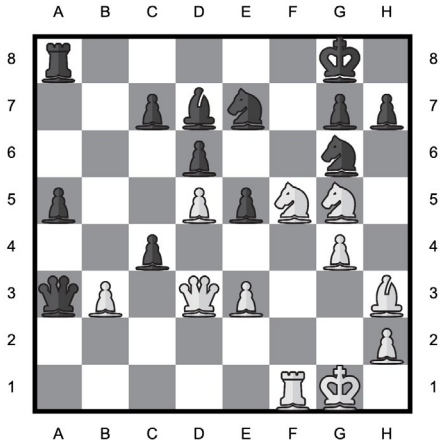

PROBLEMA N.º 1

¿Cuál es la mejor jugada de las blancas?

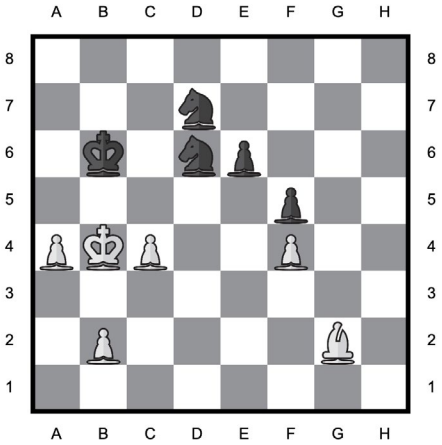

PROBLEMA N.º 2

¿Qué jugada de las blancas permite capturar el caballo?

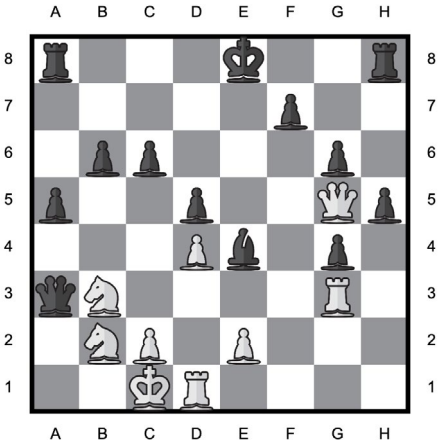

PROBLEMA N.º 3

¿Qué jugada de las blancas permite obtener ventaja material?

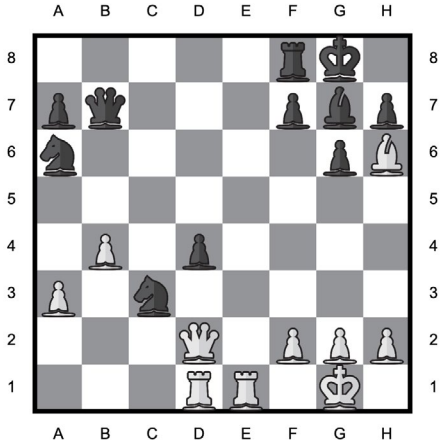

PROBLEMA N.º 4

¿Cuál es la mejor jugada de las blancas?

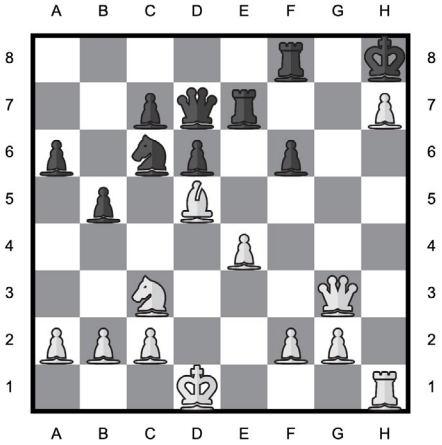

PROBLEMA N.º 5

Con el mejor juego de ambas partes, ¿después de qué jugada de las blancas dan jaque mate en dos movimientos?

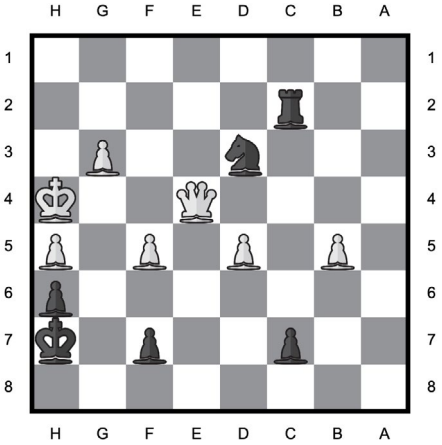

PROBLEMA N.º 6

¿Qué jugada de las negras permite capturar la dama?

CABALLITO DE AJEDREZ
EXTRA

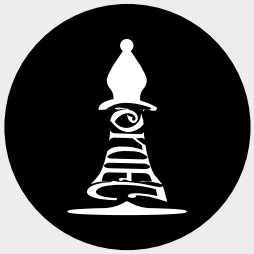

Categoría Alfil

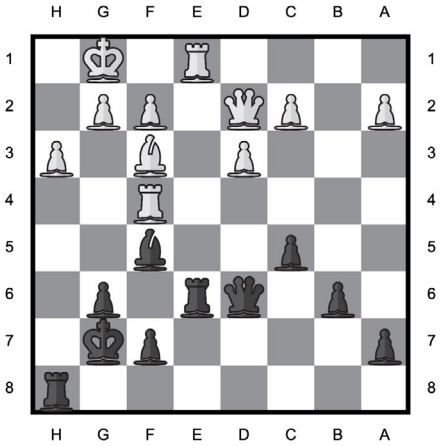

PROBLEMA N.º 7

¿Cuál es la mejor jugada de las negras?

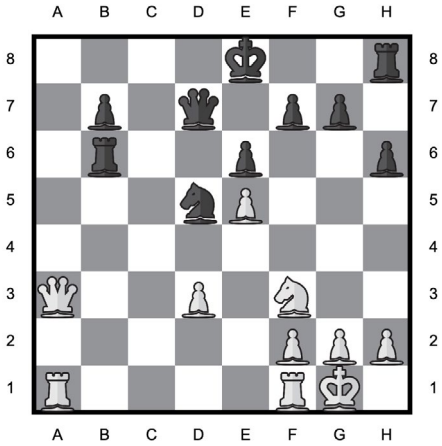

PROBLEMA N.º 8

¿Qué jugada de las blancas permite ganar al menos una torre?

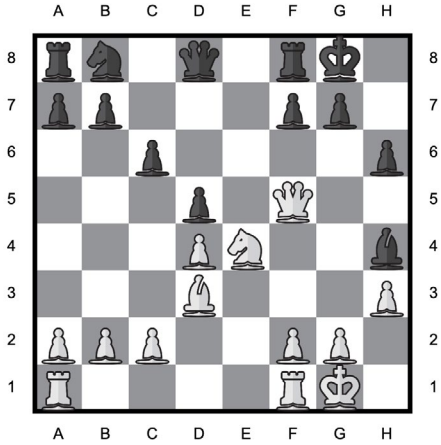

PROBLEMA N.º 9

¿Qué sacrificio de las blancas conduce a su victoria?

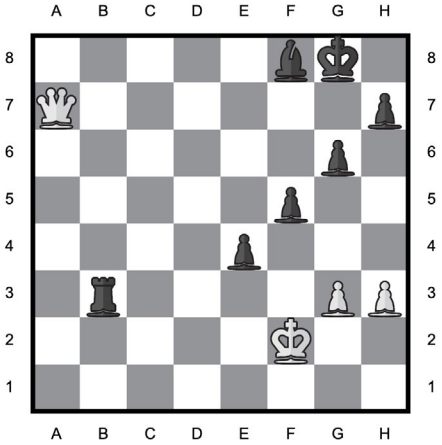

PROBLEMA N.º 10

¿Cuál es la mejor jugada de las blancas?

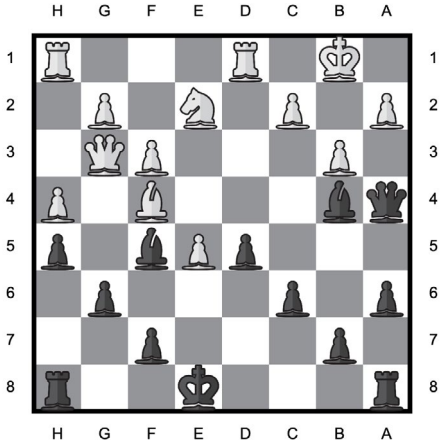

PROBLEMA N.º 11

¿Cuál es la mejor jugada de las negras?

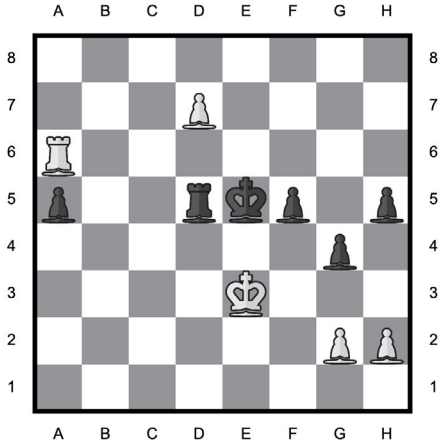

PROBLEMA N.º 12

¿Qué jugada de las blancas permite obtener ventaja material?

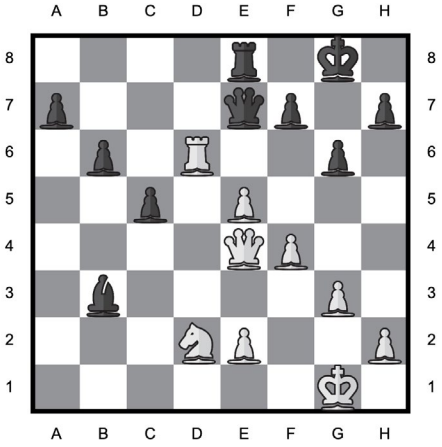

PROBLEMA N.º 13

¿Cuál es la mejor jugada de las blancas?

PROBLEMA N.º 14

¿Qué jugada de las negras permite ganar al menos un alfil?

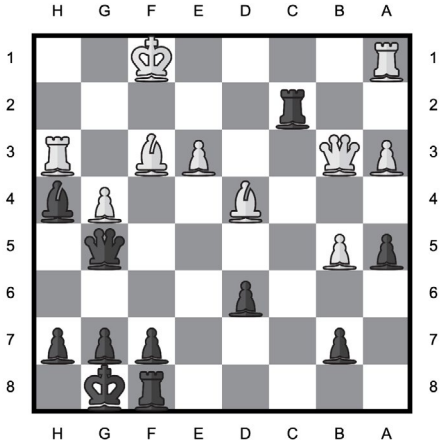

HOJA DEL TEST ● HOJA DEL TEST ● HOJA DEL TEST ● HOJA DEL TEST ●

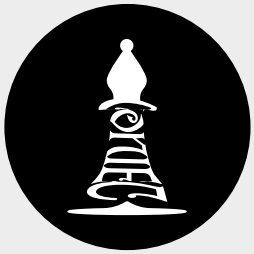

Categoría Alfil

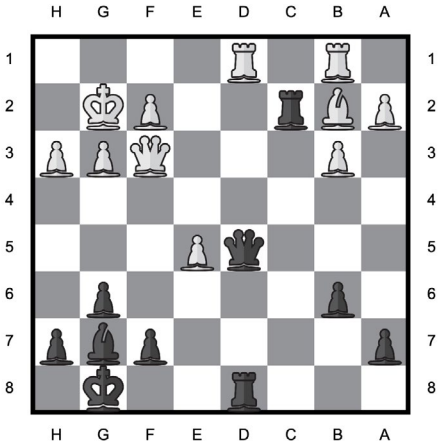

PROBLEMA N.º 15

¿Qué jugada de las negras permite ganar al menos un alfil?

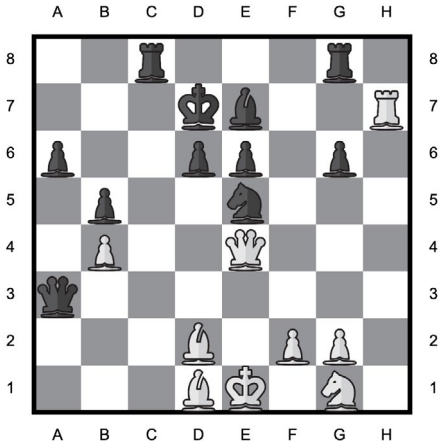

PROBLEMA N.º 16

¿Cuál es la mejor jugada de las blancas?

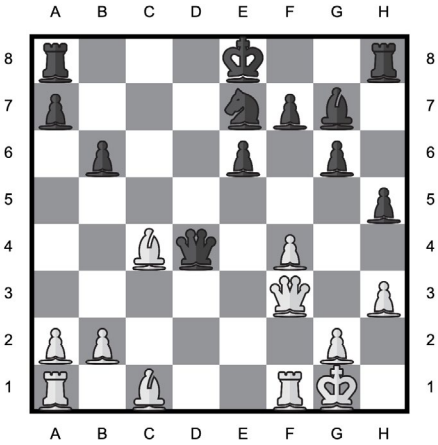

PROBLEMA N.º 17

¿Cómo deberían las blancas reaccionar de la mejor manera ante un jaque?

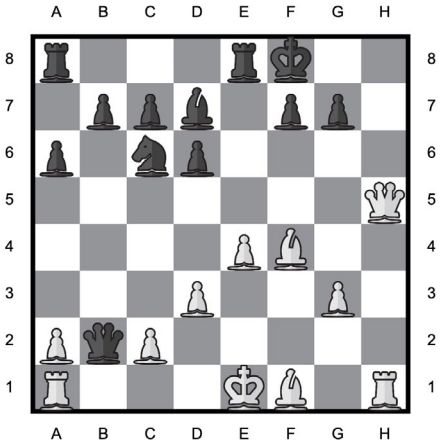

PROBLEMA N.º 18

¿Cuál es la mejor jugada de las blancas?

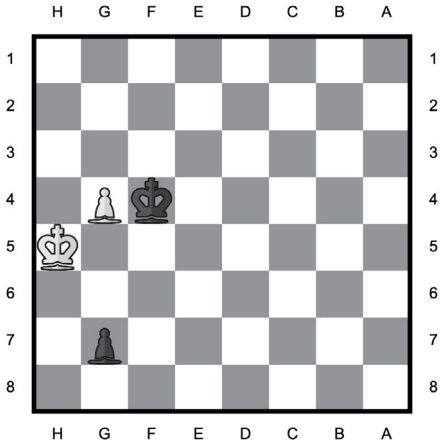

PROBLEMA N.º 19

¿Cuál es la mejor jugada de las negras?

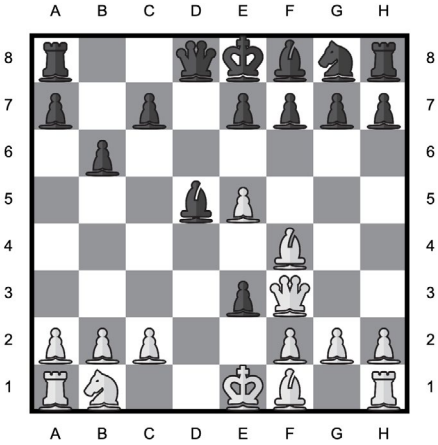

PROBLEMA N.º 20

¿Qué jugada de las blancas permite ganar al menos una torre?

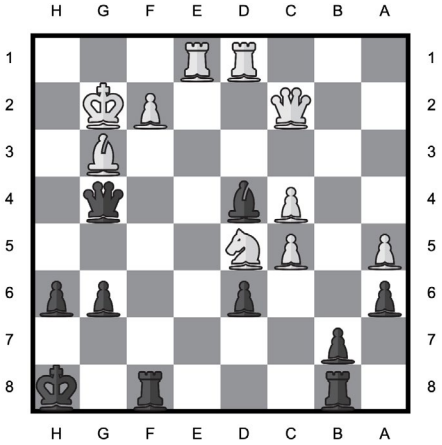

PROBLEMA N.º 21

¿Qué jugada de las negras permite capturar la dama?

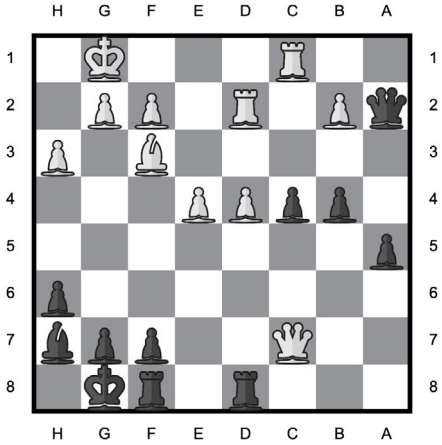

PROBLEMA N.º 22

¿Cuál es la mejor jugada de las negras?

HOJA DEL TEST ● HOJA DEL TEST ● HOJA DEL TEST ● HOJA DEL TEST ●
HOJA DEL TEST ● HOJA DEL TEST ● HOJA DEL TEST ● HOJA DEL TEST ●

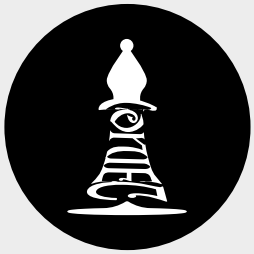

Categoría Alfil

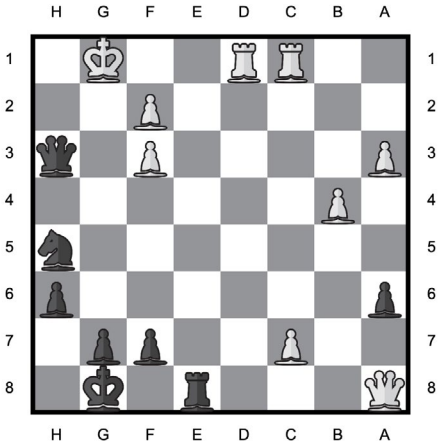

PROBLEMA N.º 23

¿Cuál es la mejor jugada de las negras?

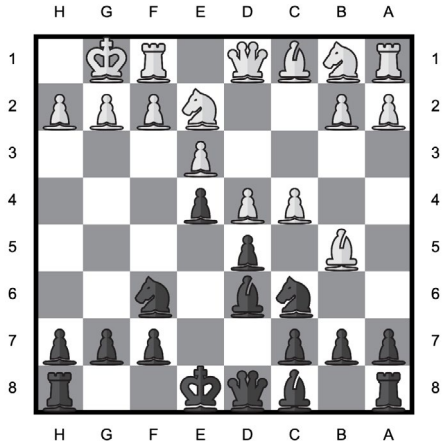

PROBLEMA N.º 24

¿Cuál es la mejor jugada de las negras?

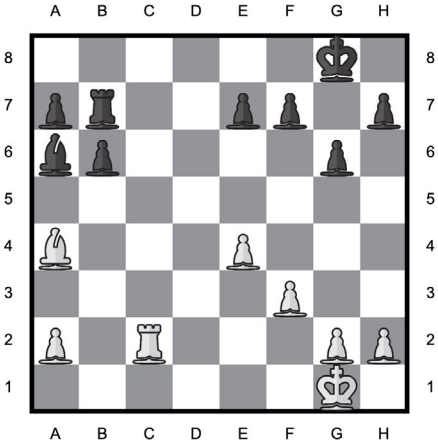

PROBLEMA N.º 25

¿Cuál es la mejor jugada de las blancas?

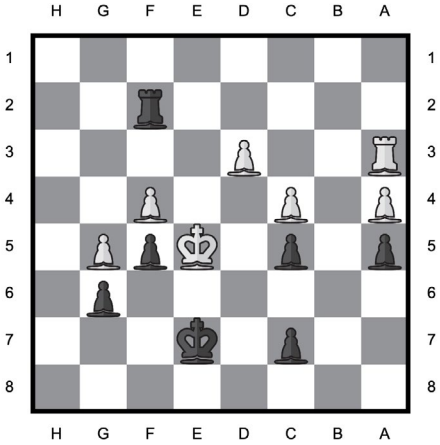

PROBLEMA N.º 26

Con el mejor juego de ambas partes, ¿después de qué jugada de las negras dan jaque mate en tres movimientos?

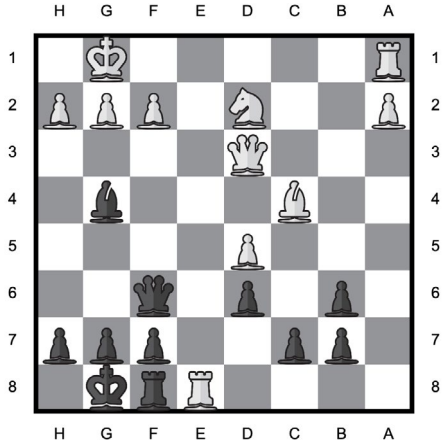

PROBLEMA N.º 27

¿Cuál es la mejor jugada de las negras?

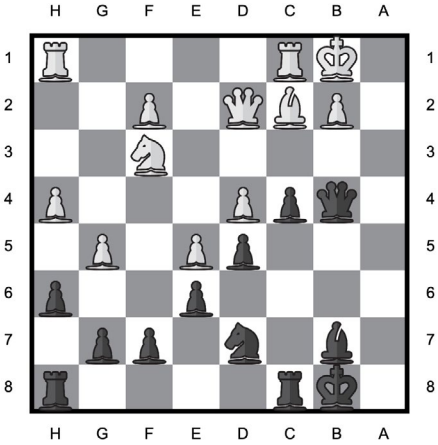

PROBLEMA N.º 28

¿Cuál es la mejor jugada de las negras?

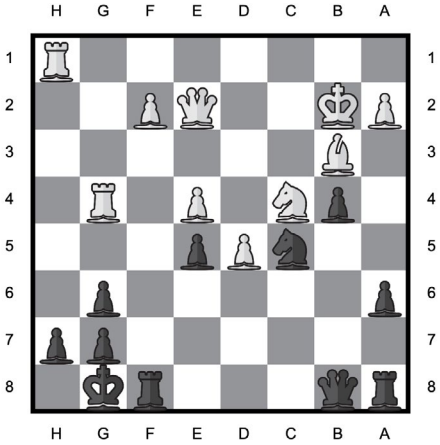

PROBLEMA N.º 29

¿Cuál es la mejor jugada de las negras?

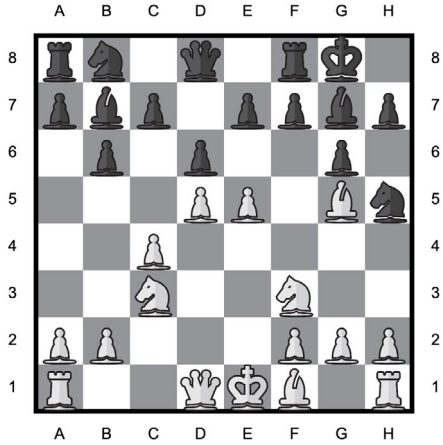

PROBLEMA N.º 30

¿Cuál es la mejor jugada de las blancas?

HOJA DEL TEST ● HOJA DEL TEST ● HOJA DEL TEST ● HOJA DEL TEST ●
HOJA DEL TEST ● HOJA DEL TEST ● HOJA DEL TEST ● HOJA DEL TEST ●